Repérer un nombre décimal sur une demi-droite graduée

Exercice n°1 : Dans chaque cas, donner l'abscisse de chacun des points.

A(.....) ; B(.....) ; C(.....) ; D(.....) ; E(.....)

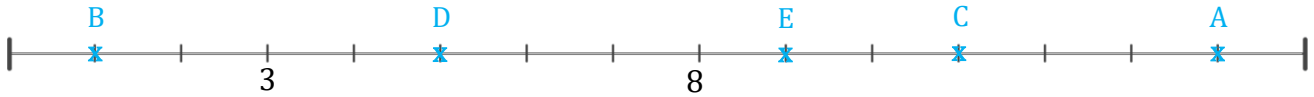

A(.....) ; B(.....) ; C(.....) ; D(.....) ; E(.....)

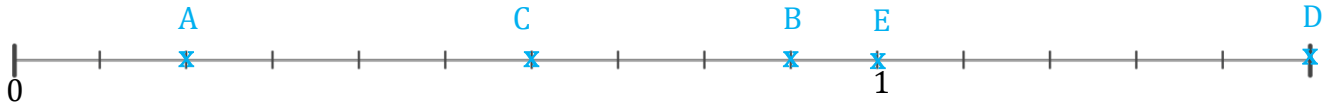

A(.....) ; B(.....) ; C(.....) ; D(.....) ; E(.....)

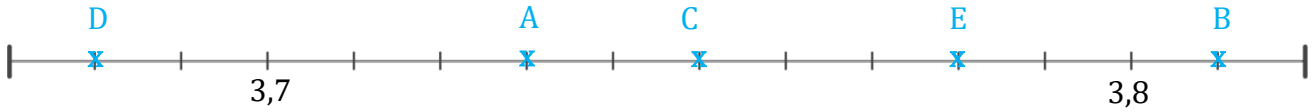

A(.....) ; B(.....) ; C(.....) ; D(.....) ; E(.....)

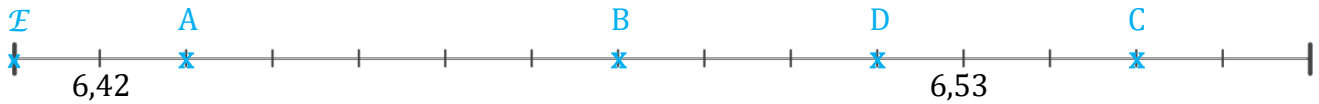

Exercice n°2 : Placer les points suivants sur la demi-droite graduée ci-dessous.

A(9,9915) ; B(9,9912) ; C(9,9909) ; D(9,9923) ; E(9,9917)

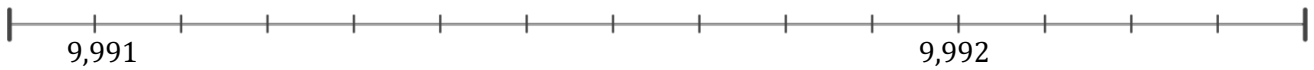

A(8,2) ; B(7,6) ; C(8,7) ; D(7,8) ; E(9)

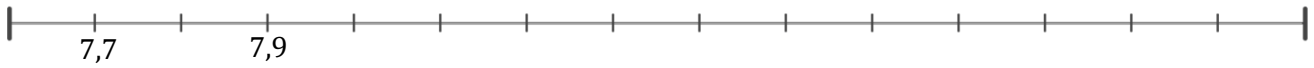

A(0) ; B(150) ; C(105) ; D(45) ; E(180)

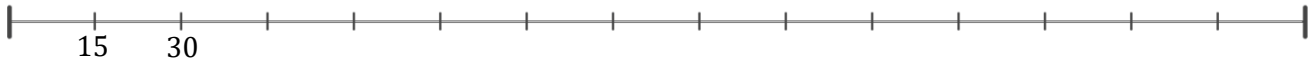

A(1,116) ; B(1,119) ; C(1,122) ; D(1,109) ; E(1,113)

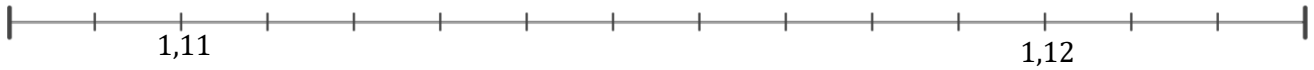

Repérer un nombre décimal sur une demi-droite graduée

Correction

Exercice n°1 : Dans chaque cas, donner l'abscisse de chacun des points.

A(14) ; B(1) ; C(11) ; D(5) ; E(9)

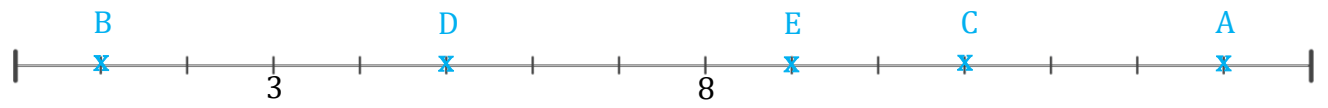

A(0,2) ; B(0,9) ; C(0,6) ; D(1,5) ; E(1)

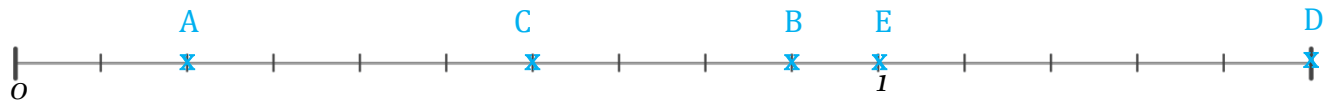

A(3,73) ; B(3,81) ; C(3,75) ; D(3,68) ; E(3,78)

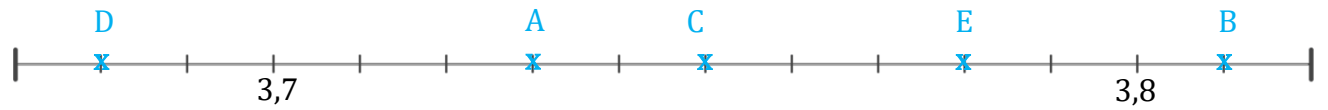

A(6,421) ; B(6,426) ; C(6,432) ; D(6,429) ; E(6,419)

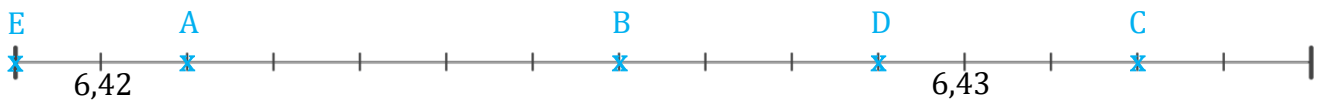

Exercice n°2 : Placer les points suivants sur la demi-droite graduée ci-dessous.

A(9,9915) ; B(9,9912) ; C(9,9909) ; D(9,9923) ; E(9,9917)

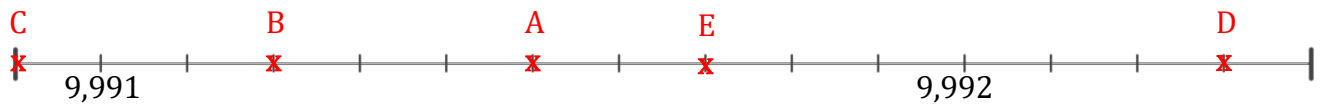

A(8,2) ; B(7,6) ; C(8,7) ; D(7,8) ; E(9)

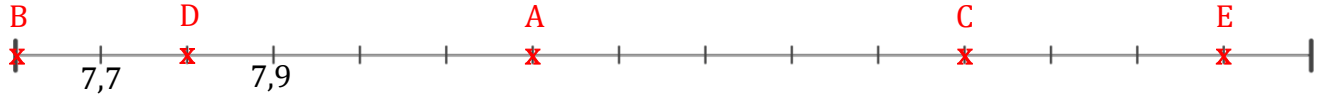

A(0) ; B(150) ; C(105) ; D(45) ; E(180)

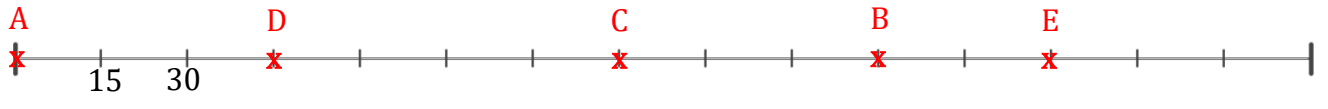

A(1,116) ; B(1,119) ; C(1,122) ; D(1,109) ; E(1,113)

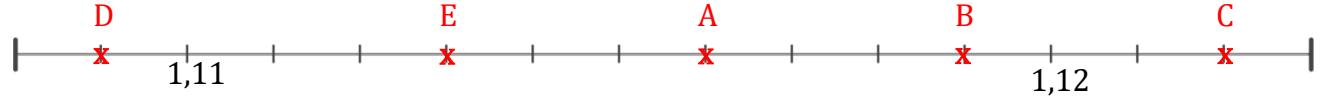