Repérer une fraction sur une demi-droite graduée

Exercice n°1 : *Dans chaque cas, donner l'abscisse de chacun des points A, B, C, D et E, sous forme fractionnaire.*

A(.....) ; B(.....) ; C(.....) ; D(.....) ; E(.....)

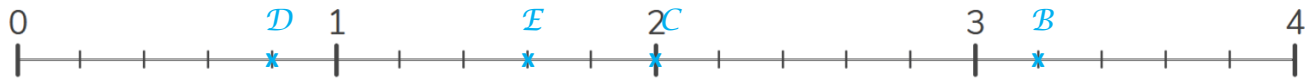

A(.....) ; B(.....) ; C(.....) ; D(.....) ; E(.....)

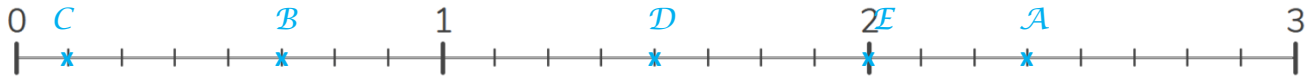

A(.....) ; B(.....) ; C(.....) ; D(.....) ; E(.....)

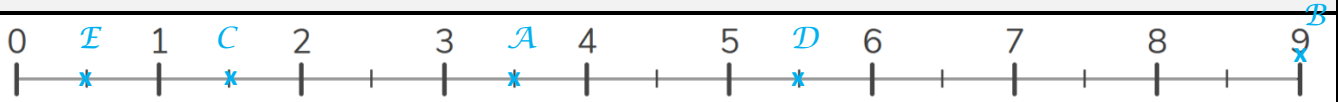

A(.....) ; B(.....) ; C(.....) ; D(.....) ; E(.....)

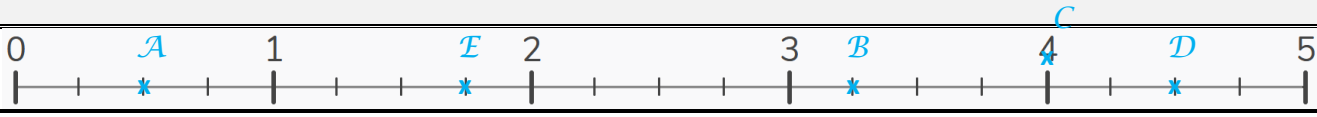

Exercice n°2 : *Placer les points suivants sur la demi-droite graduée ci-dessous.*

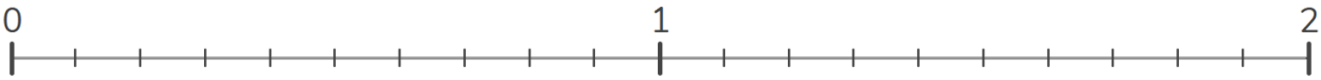

A($\frac{2}{10}$) ; B($\frac{15}{10}$) ; C($\frac{17}{10}$) ; D($\frac{9}{10}$) ; E($\frac{19}{10}$)

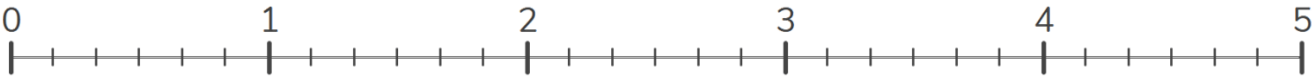

A($\frac{5}{6}$) ; B($\frac{16}{6}$) ; C($\frac{1}{6}$) ; D($\frac{12}{6}$) ; E($\frac{4}{6}$)

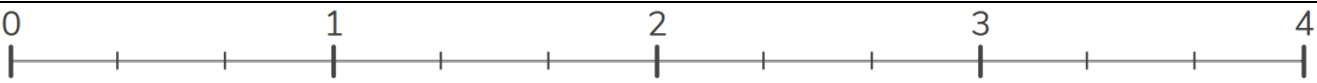

A($\frac{2}{3}$) ; B($\frac{7}{3}$) ; C($\frac{1}{3}$) ; D($\frac{10}{3}$) ; E($\frac{5}{3}$)

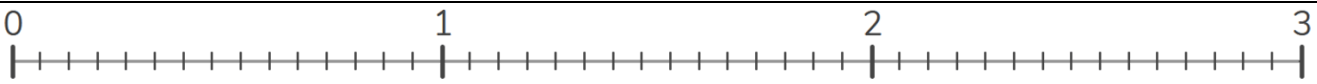

A($\frac{30}{15}$) ; B($\frac{12}{15}$) ; C($\frac{44}{15}$) ; D($\frac{7}{15}$) ; E($\frac{3}{15}$)

Correction

Exercice n°1 : *Dans chaque cas, donner l'abscisse de chacun des points A, B, C, D et E, sous forme fractionnaire.*

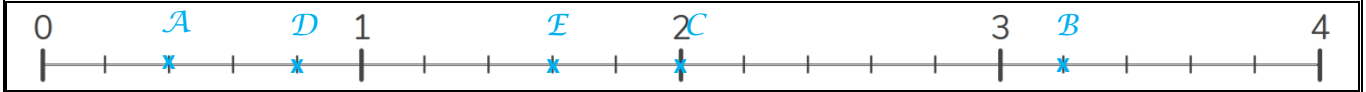

$A(\frac{2}{5})$; $B(\frac{16}{5})$; $C(\frac{10}{5})$; $D(\frac{4}{5})$; $E(\frac{8}{5})$

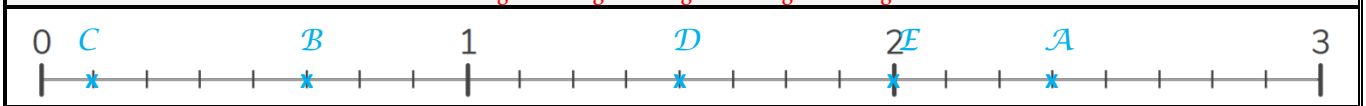

$A(\frac{19}{8})$; $B(\frac{5}{8})$; $C(\frac{1}{8})$; $D(\frac{12}{8})$; $E(\frac{16}{8})$

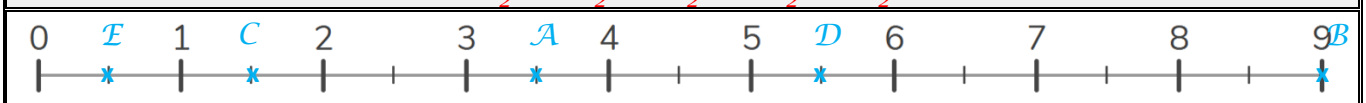

$A(\frac{7}{2})$; $B(\frac{18}{2})$; $C(\frac{3}{2})$; $D(\frac{11}{2})$; $E(\frac{1}{2})$

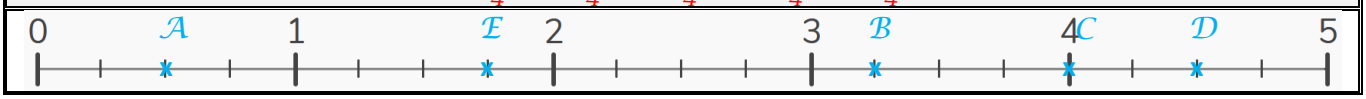

$A(\frac{2}{4})$; $B(\frac{13}{4})$; $C(\frac{16}{4})$; $D(\frac{18}{4})$; $E(\frac{7}{4})$

Exercice n°2 : *Placer les points suivants sur la demi-droite graduée ci-dessous.*

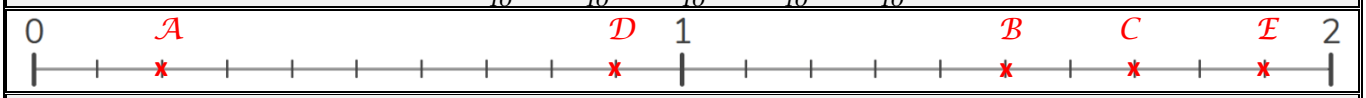

$A(\frac{2}{10})$; $B(\frac{15}{10})$; $C(\frac{17}{10})$; $D(\frac{9}{10})$; $E(\frac{19}{10})$

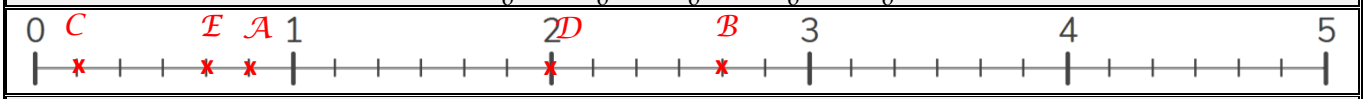

$A(\frac{5}{6})$; $B(\frac{16}{6})$; $C(\frac{1}{6})$; $D(\frac{12}{6})$; $E(\frac{4}{6})$

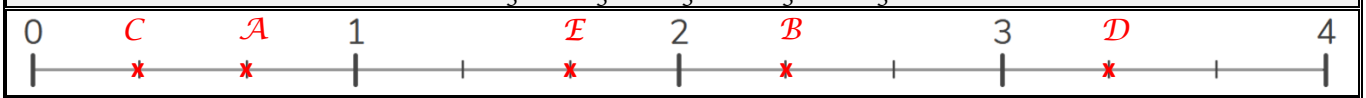

$A(\frac{2}{3})$; $B(\frac{7}{3})$; $C(\frac{1}{3})$; $D(\frac{10}{3})$; $E(\frac{5}{3})$

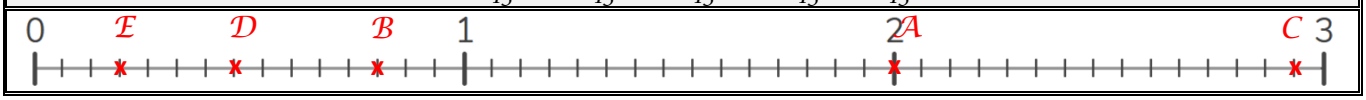

$A(\frac{30}{15})$; $B(\frac{12}{15})$; $C(\frac{44}{15})$; $D(\frac{7}{15})$; $E(\frac{3}{15})$